(1)

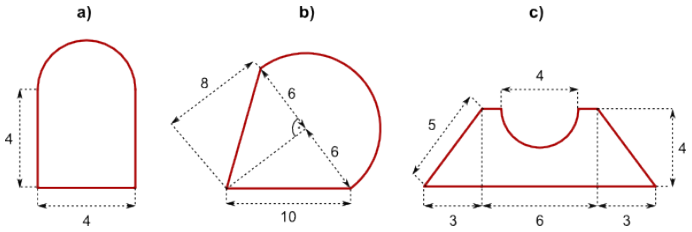

Wie lang ist die durchgezogene Linie?

(2) Berechne Fläche und Umfang.

a)

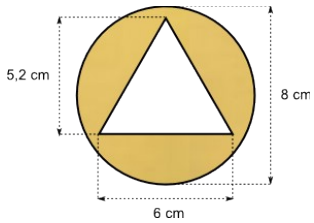

b)

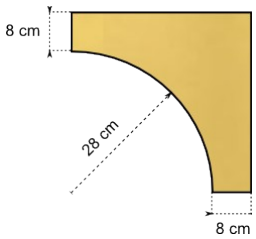

(3) Berechne Fläche und Umfang.

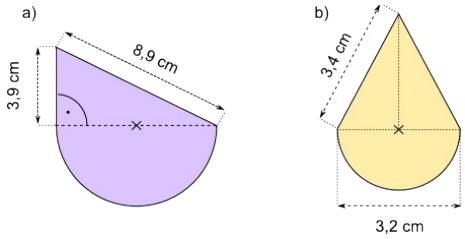

*)

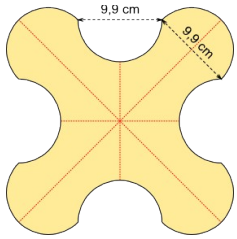

(4) Berechne Fläche und Umfang.

a)

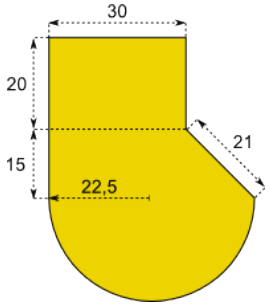

b)

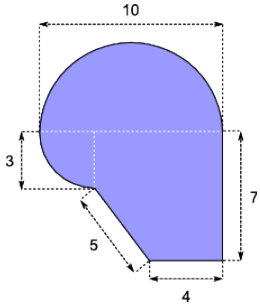

(5) Berechne Fläche und Umfang in der Einheit a.

*)

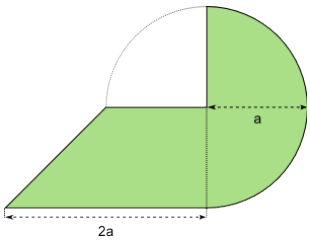

*)

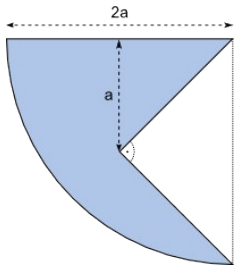